www.bestsocialteacher.com

# V - 6

# SUMMATIVE ASSESSMENT - I - 2023 - 2024

## SOCIAL STUDIES

(English & Telugu Medium)

PART - A & B

Class : VI ] ( Max. Marks : 80 ) [ Time : 2.45 Mnts.

**Instructions :**

విద్యార్థులకు సూచనలు :

1. Question paper contains 2 parts (Part A & B).
   ప్రశ్న పత్రంలో (భాగం - A, B) రెండు విభాగాలుంటాయి.
2. Part - A & B should be given at the beginning of the exam only.
   పరీక్ష ప్రారంభంలోనే భాగం - A తో పాటు భాగం - B పేపరు కూడా ఇవ్వవలెను.
3. 15 minutes are allotted for reading. The question paper (Part A & B) in addition to 2.30 hours for writing the answers.
   ప్రశ్నాపత్రము (భాగం - A, B) చదువుకోవడానికి 15 ని.లు, జవాబులు రాయడానికి 2.30 ని॥ సమయం ఉంటుంది.
4. Part-A answers should be written in a separate answer book. Write the answers to the questions under Part-B on the question paper it self.
   భాగం - A లోని ప్రశ్నలకు సమాధానాలు సమాధాన పత్రంలోనే రాయాలి.
   భాగం - B లోని ప్రశ్నలకు సమాధానాలు కూడా సమాధాన పత్రంలోనే రాయాలి.
5. There are three Sections in Part - A.
   భాగం - A లో మూడు విభాగాలు ఉంటాయి.
6. Answer all the questions.
   అన్ని ప్రశ్నలకు సమాధానం రాయాలి.
7. Every answer should be visible and legible.
   సమాధానం స్పష్టంగా, అర్థం అయ్యేలా రాయాలి.
8. There is an internal choice in Section - III.
   విభాగం - III లో మాత్రమే అంతర్గత ఎంపిక ఉంటుంది.

Marks : 60 ] PART - A [ Time : 2.00 Hrs.

### SECTION - I

Note : 1) Answer all the questions.
ఈ క్రింది అన్ని ప్రశ్నలకు జవాబులు రాయండి.

2) Each question carries 2 Marks.
ప్రతి ప్రశ్నకు రెండు మార్కులు. 4 x 2 = 8

1. How does a planet differ from a star ?
   నక్షత్రం కంటే గ్రహం ఏవిధంగా భిన్నంగా ఉంటుంది ?

[ Turn Over

www.bestsocialteacher.com

www.bestsocialteacher.com



2. What is the true shape of the Earth?
భూమి యొక్క ఖచ్చితమైన ఆకారం ఏమిటి ?
3. What are the components of a map ?
పటంలోని ముఖ్యమైన అంశాలు ఏమిటి ?
4. How is delta formed?
డెల్టా ఎలా ఏర్పడుతుంది ?

## SECTION - II

5 x 4 = 20

**Note :** 1) **Answer all the questions.**
ఈ క్రింది అన్ని ప్రశ్నలకు జవాబులు రాయండి.
2) **Each question carries 4 marks.**
ప్రతి ప్రశ్నకు 4 మార్కులు.

5. What tools do you use of cutting fruits? what would they made of ?
పండ్లను కోయడానికి మీరు ఏ సాధనాలను ఉపయోగిస్తారు ? వాటిని దేనితో తయారుచేస్తారు ?
6. Describe how Physical and climate features determine economic activities of a region?
ఒక ప్రాంతం యొక్క ఆర్థిక కార్యకలాపాలను భౌతిక మరియు వాతావరణ లక్షణాలు ఎలా నిర్ణయిస్తాయో వివరించండి.
7.

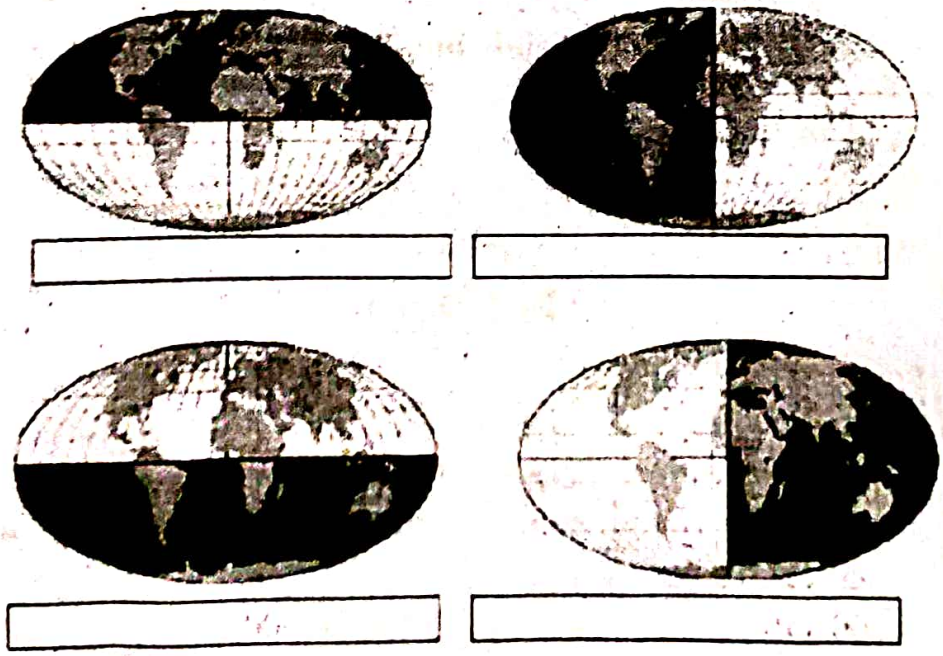

Observe the following picture and fill the boxes with the name of the shaded hemisphere?
ఈ క్రింది చిత్రాన్ని గమనించి, రంగులో చూపిన అర్ధగోళాల పేర్లు గడిలో వ్రాయండి.

[ Contd... 3rd

www.bestsocialteacher.com

www.bestsocialteacher.com



8. Why the life is not possible on all planets?
అన్ని గ్రహాలపై జీవం ఎందుకు సాధ్యంకాదు ?

9.

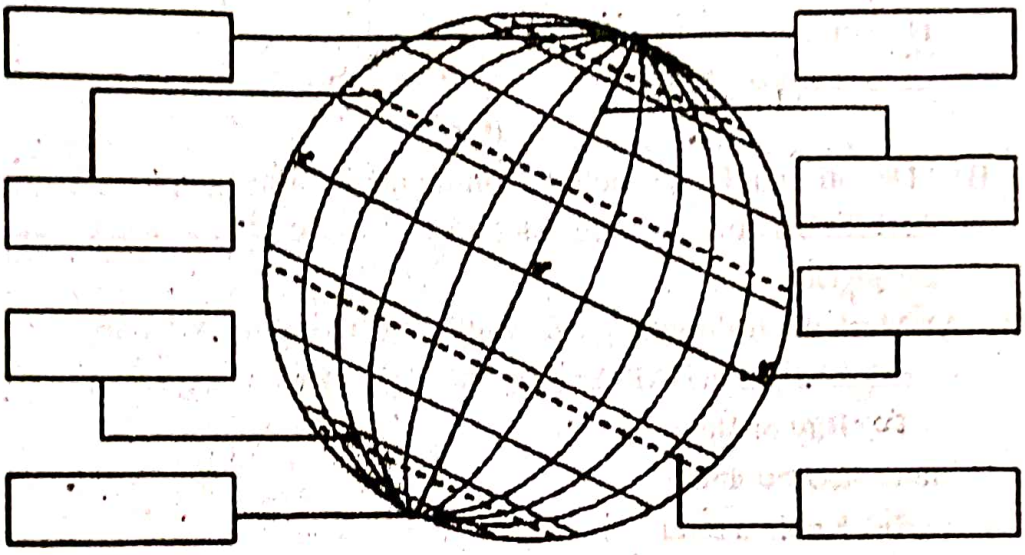

Fill the boxes with appropriate Word.
తగిన పదాలతో గడులను పూరించండి.

| |
|---|
| Tropic of cancer, Tropic of Capricorn, Equator, North Pole, South Pole, Prime longitude, Arctic circle, Antarctic circle |
| కర్కాటకరేఖ, మకరరేఖ, భూమధ్యరేఖ, ఉత్తరధ్రువం, దక్షిణధ్రువం సున్నా డిగ్రీల అక్షాంశం, ఆర్కిటిక్ వలయం, అంటార్కిటిక్ వలయం |

## SECTION - III

4 x 8 = 32

**Note :** 1) **Answer all the questions.** అన్ని ప్రశ్నలకు జవాబులు వ్రాయండి.
2) **Each question carries 8 Marks.** ప్రతి ప్రశ్నకు 8 మార్కులు
3) **There is an internal choice in each question. Write any one of them.** అంతర్గత ఎంపిక ద్వారా ఒక్కొక్క ప్రశ్నకు సమాధానం ఇవ్వండి.

10. A) Prepare a table and list out the similarities and differences between latitude and longitudes ?
అక్షాంశం మరియు రేఖాంశాల మధ్య సారూప్యతలు మరియు తేడాలను జాబితారూపంలో వ్రాయండి.

(Or) (లేదా)

B) Air and water are essential to live on the Earth. But now they are being polluted by humans. What happens to the life of humans on this Earth if pollution increases further ?
భూమిపై జీవించటానికి గాలి, నీరు చాలా అవసరం. కానీ ప్రస్తుతం అవి మానవులచే కలుషితం చేయబడుతున్నాయి. కాలుష్యం ఇంకా పెరిగితే ఈ భూమిపై జీవులకు ఏమి జరుగుతుంది ?

[ Turn Over

www.bestsocialteacher.com

www.bestsocialteacher.com



11. A) What are the uses of maps in our daily life?
మన రోజువారి జీవితంలో మ్యాప్‌ల ఉపయోగాలు ఏమిటి ?

(Or) (లేదా)

B) Why till today plain areas have dense population?
మైదాన ప్రాంతాలలో ఎందువలన జనసాంద్రత అధికముగా ఉంటుంది ?

12. A) "The earliest human life became easier by domesticating animals and plants."
"జంతువులు మచ్చిక చేసుకోవడము మరియు మొక్కలను పెంచడం ద్వారా తొలి మానవుల జీవనం సుఖమయమైంది".
Do you agree or not? Support your answer.
మీరు అంగీకరిస్తారా లేదా ? మీ సమాధానం ఇవ్వండి.

(Or)

B) "Devotion of God is belief" comment on Indus peoples deities.
"భగవంతుని మీద భక్తి అనేది ఒక నమ్మకం" సింధూ ప్రజల దేవతల గురించి వ్యాఖ్యానించుము.

13. A) Mark the following places in the given outline AP map.
ఇచ్చిన అవుట్‌లైన్ AP మ్యాప్‌లో క్రింది ప్రాంతాలను గుర్తించండి.

1) Bay of Bengal
బంగాళాఖాతం
2) Krishna river
కృష్ణానది
3) Alluri seetharamaraju district
అల్లూరి సీతారామరాజు జిల్లా
4) Tamilnadu
తమిళనాడు

(Or)

B) Mark the following places in the given outline AP map.
ఇచ్చిన అవుట్‌లైన్ AP మ్యాప్‌లో క్రింది ప్రాంతాలను గుర్తించండి.

5) Rayalaseema
రాయలసీమ
6) Godavari river
గోదావరి నది
7) Annamayya district
అన్నమయ్య జిల్లా
8) Telangana
తెలంగాణ

www.bestsocialteacher.com

www.bestsocialteacher.com

# V - 6 (B)

# SUMMATIVE ASSESSMENT - I - 2023 - 2024

## SOCIAL STUDIES

(English & Telugu Medium)

PART - B

Class : VI ] (Marks : 20) [ Time : 30 Min.

| | $AS_1$ | | | | | | | $AS_2$ | $AS_3$ | | | $AS_4$ | $AS_5$ | | $AS_6$ | | Total | Grade |
|---|---|---|---|---|---|---|---|---|---|---|---|---|---|---|---|---|---|---|
| Academic Standards | | 32 M | | | | | | 8 M | 12 M | | | 8 M | 12 M | | 8 M | | 80 | |
| Question Numbers | 1 | 2 | 3 | 4 | 6 | 10 | 14-25 | 12 | 5 | 5 | 26-29 | 11 | 7 | 13 | 8 | 30-33 | 33 | |
| Marks Awarded | | | | | | | | | | | | | | | | | | |
| Total | | | | | | | | | | | | | | | | | | |

Name of the Student : ..... Roll No. : .....

Instructions : 1) Each question carries 1 mark.
ప్రతి ప్రశ్నకు 1 మార్కు.
2) Answer all questions.
అన్ని ప్రశ్నలకు సమాధానాలు వ్రాయండి. 20 x 1 = 20

14. How many years does the Halley comet appear? [ ]
హెలీ తోక చుక్క ఎన్ని సంవత్సరాలకు కనిపిస్తుంది ?
A) 74 B) 75 C) 76 D) 77

15. The early people covered their bodies with [ ]
ఆదిమానవులు తమ శరీరాలను _____ తో కప్పుకున్నారు ?
A) Skins of animals B) cotton and woollen clothes
జంతువుల చర్మాలు పత్తి మరియు ఉన్ని బట్టలు
C) Leaves D) both skins and leaves
ఆకులు జంతువుల చర్మాలు మరియు ఆకులు రెండూ

16. Biggest continent in the world [ ]
ప్రపంచంలోనే అతి పెద్ద ఖండం
A) Asia B) Africa C) Europe D) Australia
ఆసియా ఆఫ్రికా యూరప్ ఆస్ట్రేలియా

17. Indus valley civilization period [ ]
సింధూలోయ నాగరికత కాలం
A) 2500-1700 BC B) 1500-500 BC
C) 1000-600 BC D) 1500-1000 BC

[ Turn Over

www.bestsocialteacher.com

www.bestsocialteacher.com



18. What ocean sits between North America and Europe. [ ]
ఉత్తర అమెరికా మరియు ఐరోపా మధ్య ఏ సముద్రం ఉంది ?
A) Indian Ocean
హిందూ మహాసముద్రం
B) Atlantic Ocean
అట్లాంటిక్ మహాసముద్రం
C) Pacific Ocean
పసిఫిక్ మహాసముద్రం
D) Arctic Ocean
ఆర్కిటిక్ మహాసముద్రం

19. Map makers are called _____ [ ]
పటాలను తయారు చేసేవారు _____
A) Cartographers
కార్టోగ్రాఫర్లు
B) Scientists
శాస్త్రవేత్తలు
C) Calligraphers
కాలిగ్రాఫర్లు
D) Artists
కళాకారులు

20. Maps showing distribution of forests are [ ]
అడవుల పంపిణీని చూపే మ్యాప్‌లు
A) Physical map
భౌతిక పటం
B) Thematic Map
విషయ నిర్దేశిత పటం
C) Political map
రాజకీయ పటం
D) None of these
ఇవేవీకావు

21. The District have Rock shelter paintings _____ [ ]
రాతి స్థావర చిత్రాలు కలిగిన జిల్లా _____
A) Chittoor
చిత్తూరు
B) NTR District
యన్.టి.ఆర్. జిల్లా
C) YSR Kadapa
వై.యస్.ఆర్. జిల్లా
D) Guntur
గుంటూరు

22. Which planet is known as "Blue Planet" ? [ ]
ఏ గ్రహాన్ని "నీలి గ్రహం"గా పిలుస్తారు ?
A) Venus
శుక్రుడు
B) Earth.
భూమి
C) Saturn
శని
D) Mars
అంగారకుడు

[ Contd... 3rd

www.bestsocialteacher.com

www.bestsocialteacher.com



23. The fixed and regular path through which earth revolves around the Sun is called [ ]
భూమి సూర్యుని చుట్టూ తిరిగే స్థిరమైన మరియు క్రమమైన మార్గాన్ని _____ అంటారు.
A) Axis అక్షం
B) Orbit కక్ష్య
C) Eclipse గ్రహణం
D) Equinox విషువత్తు

24. What map feature can help you determine the approximate distance between two locations? [ ]
రెండు ప్రాంతాల మధ్య సుమారు దూరాన్ని గుర్తించడంలో మీకు ఏ మ్యాప్ ఫీచర్ సహాయపడుతుంది ?
A) Map scale మ్యాప్ స్కేల్
B) key సూచిక
C) Title శీర్షిక
D) distance calculator కాలిక్యులేటర్

25. North, South, East, and West are referred to as the directions. [ ]
ఉత్తరం, దక్షిణం, తూర్పు మరియు పడమర దిశలను సూచించేవి
A) Cardinal ప్రధానదిక్కులు
B) Intermediate మధ్యస్థదిక్కులు
C) ordinal మూలలు
D) above all these ఇవన్నీ

26. The imaginary line that circles the Earth at 0 degrees latitude is called the..... [ ]
భూమిని 0 డిగ్రీల అక్షాంశంతో చుట్టిన ఊహాత్మక రేఖను _____ అంటారు
A) Prime meridian ప్రైమ్ మెరిడియన్
B) International date line అంతర్జాతీయ తేదీరేఖ
C) Arctic circle ఆర్కిటిక్ సర్కిల్
D) Equator భూమధ్యరేఖ

27. Who is the present President of India [ ]
ప్రస్తుత భారత రాష్ట్రపతి ఎవరు ?
A) Sri Ramnadh Kovind శ్రీరాంనాథ్ కోవింద్
B) Sri Narendra modi శ్రీనరేంద్రమోదీ
C) Smt. Droupadi Murmu శ్రీమతి ద్రౌపది ముర్ము
D) Smt. Prathibha patil శ్రీమతి ప్రతిభపాటిల్

[ Turn Over

www.bestsocialteacher.com

www.bestsocialteacher.com



28. There are 29 days in February in a leap year. What is the most recent leap year? [ ]
లీపు సంవత్సరంలో ఫిబ్రవరిలో 29 రోజులు ఉంటాయి. ఇటీవల లీపు సంత్సరం ఏది ?
A) 2017 B) 2018 C) 2019 D) 2020

29. How many districts in present Andhrapradesh [ ]
ప్రస్తుత ఆంధ్రప్రదేశ్‌లో ఎన్ని జిల్లాలు ఉన్నాయి ?
A) 20 B) 26 C)15 D ) 18

30. Which of the following would you most appreciate about the progress of life of Early humans [ ]
ఆదిమానవుల జీవిత పురోగతి గురించి మీరు క్రింది వాటిలో దేనిని ఎక్కువగా అభినందిస్తారు ?
A) Hunting
వేట
B) Rock Painting
రాక్ పెయింటింగ్
C) Wars between groups
సమూహాల మధ్య యుద్ధాలు
D) Burning forests
అడవులను కాల్చడం

31. Plateaus are rich in [ ]
పీఠభూములలో సమృద్ధిగా ఉన్నవి
A) Vegetables
కూరగాయలు
B) Minerals
ఖనిజాలు
C) Population
జనాభా
D) crops
పంటలు

32. Black soils are fertile and good for cultivation [ ]
నల్లనేలలు సారవంతమైనవి మరియు ఏ పంట సాగుకు మంచివి
A) Cotton
పత్తి
B) Millets
మిల్లులు
C) Vegetables
కూరగాయలు
D) Wheat
గోధుమలు

33. Chandrayan succeeded by ..... [ ]
చంద్రయాన్ విజయవంతానికి కారణమైన సంస్థ
A) NASA
నాసా
B) CSA
సిఎస్ఎ
C) JAXA
జాక్సా
D) ISRO
ఇస్రో

www.bestsocialteacher.com